Математические игры:

Пройди лабиринт (Ориентировка в пространстве)

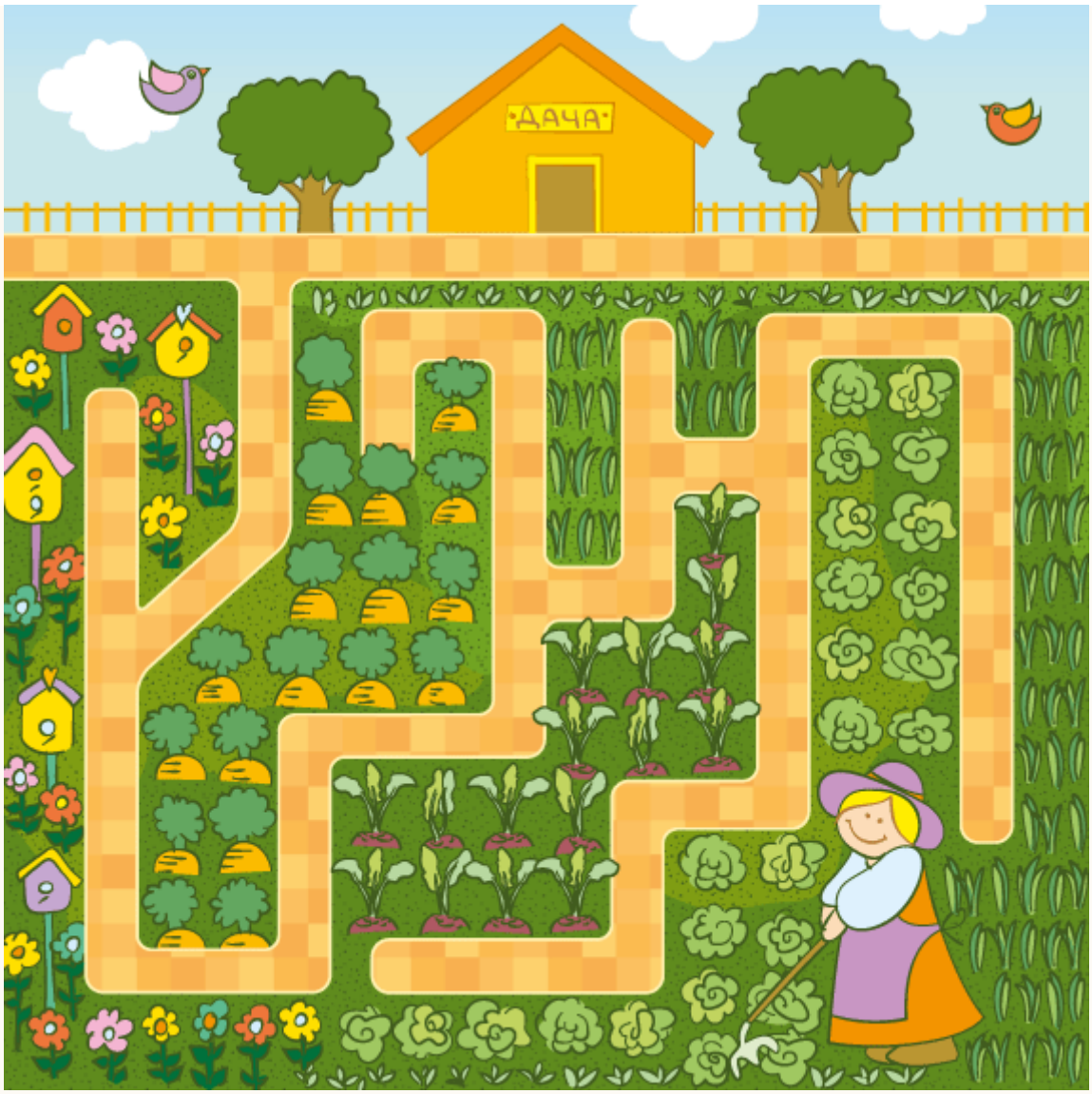

Графический диктант»Домик»

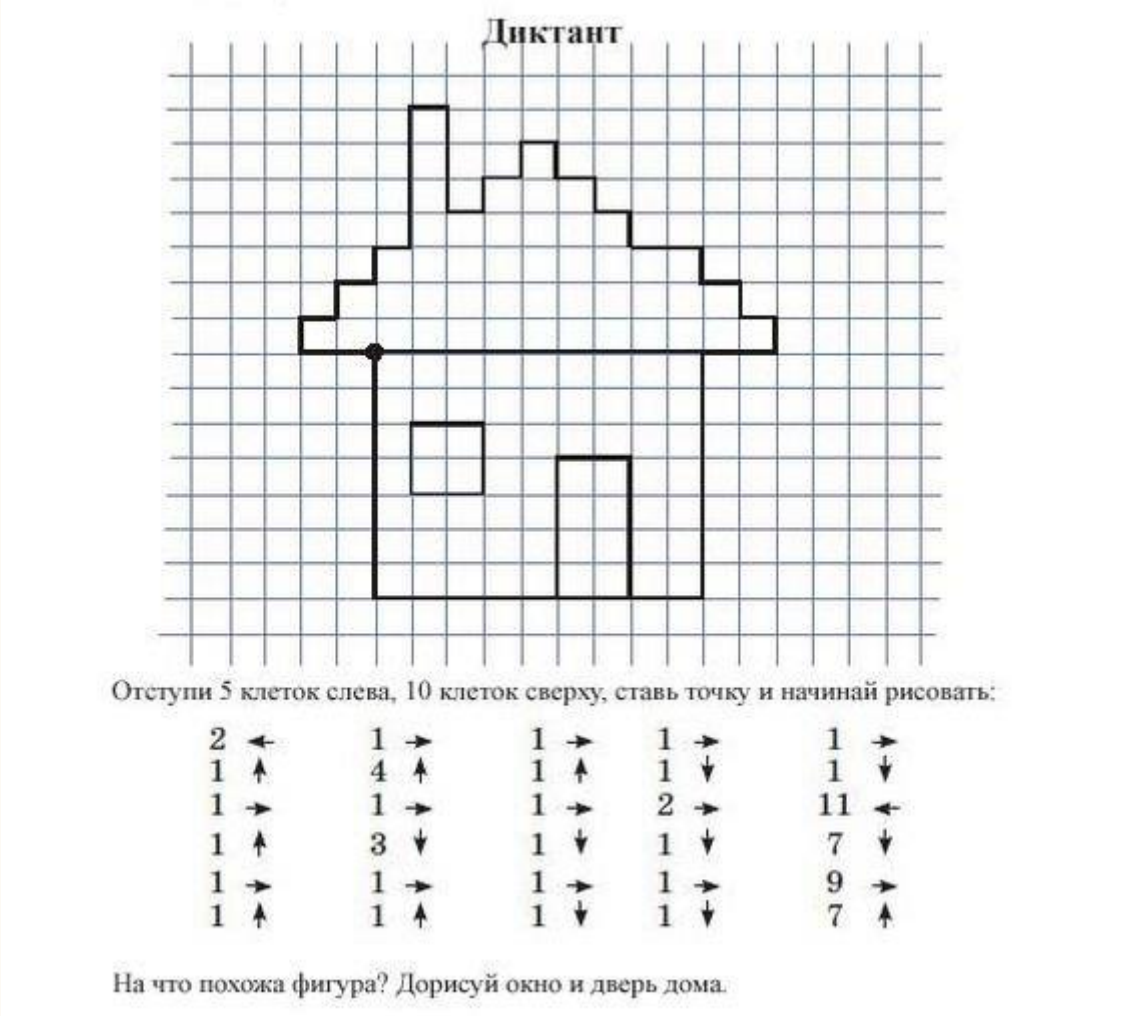

Сосчитай и покажи сколько

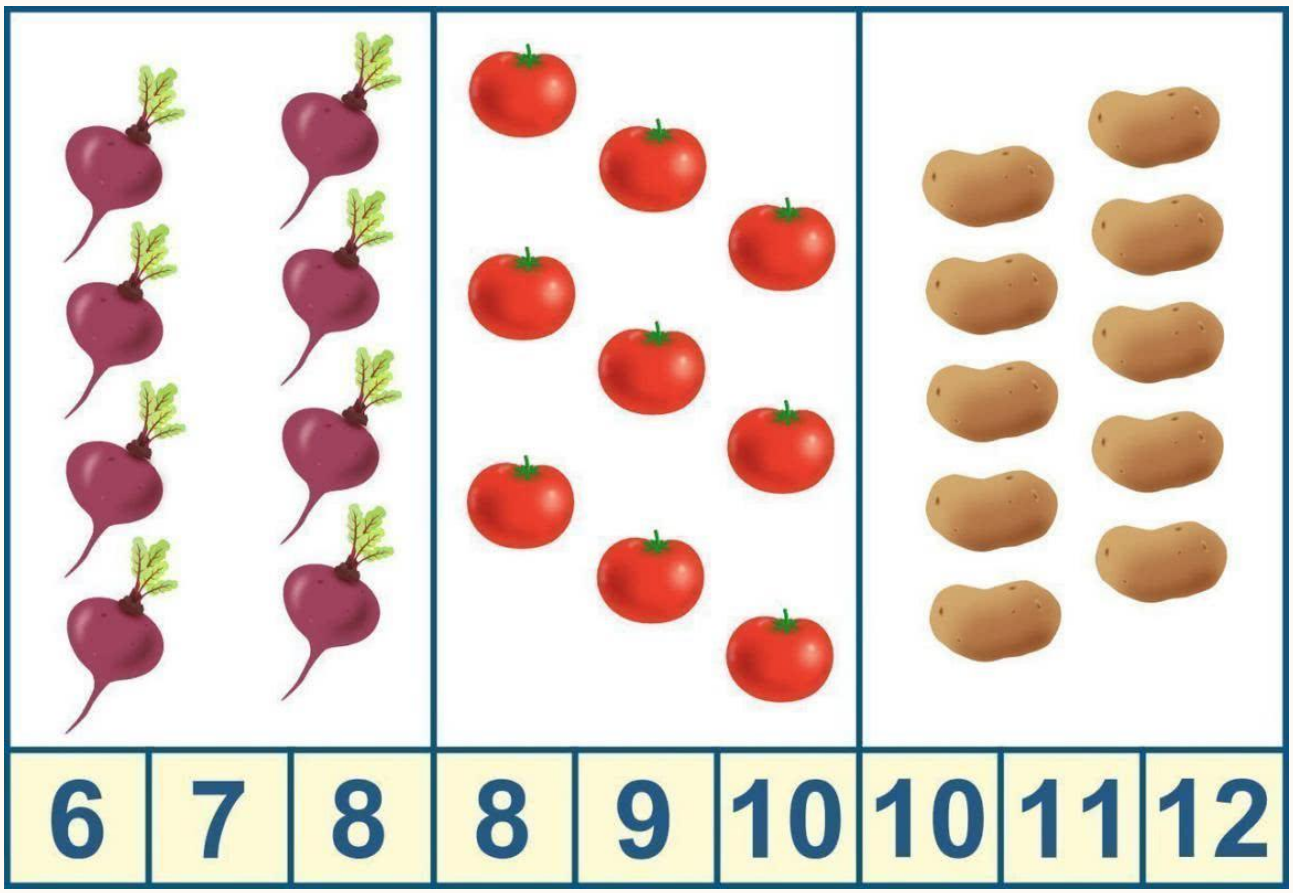

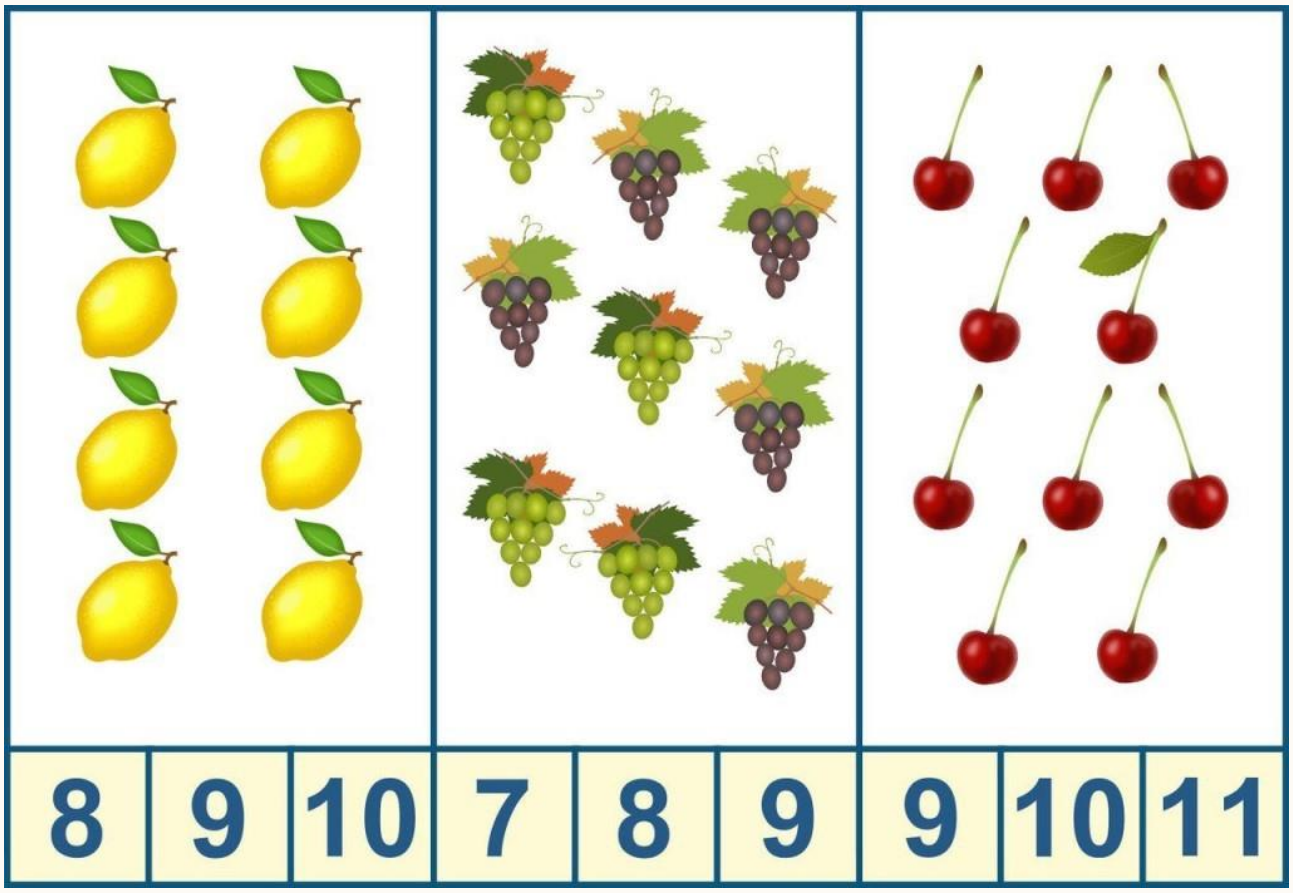

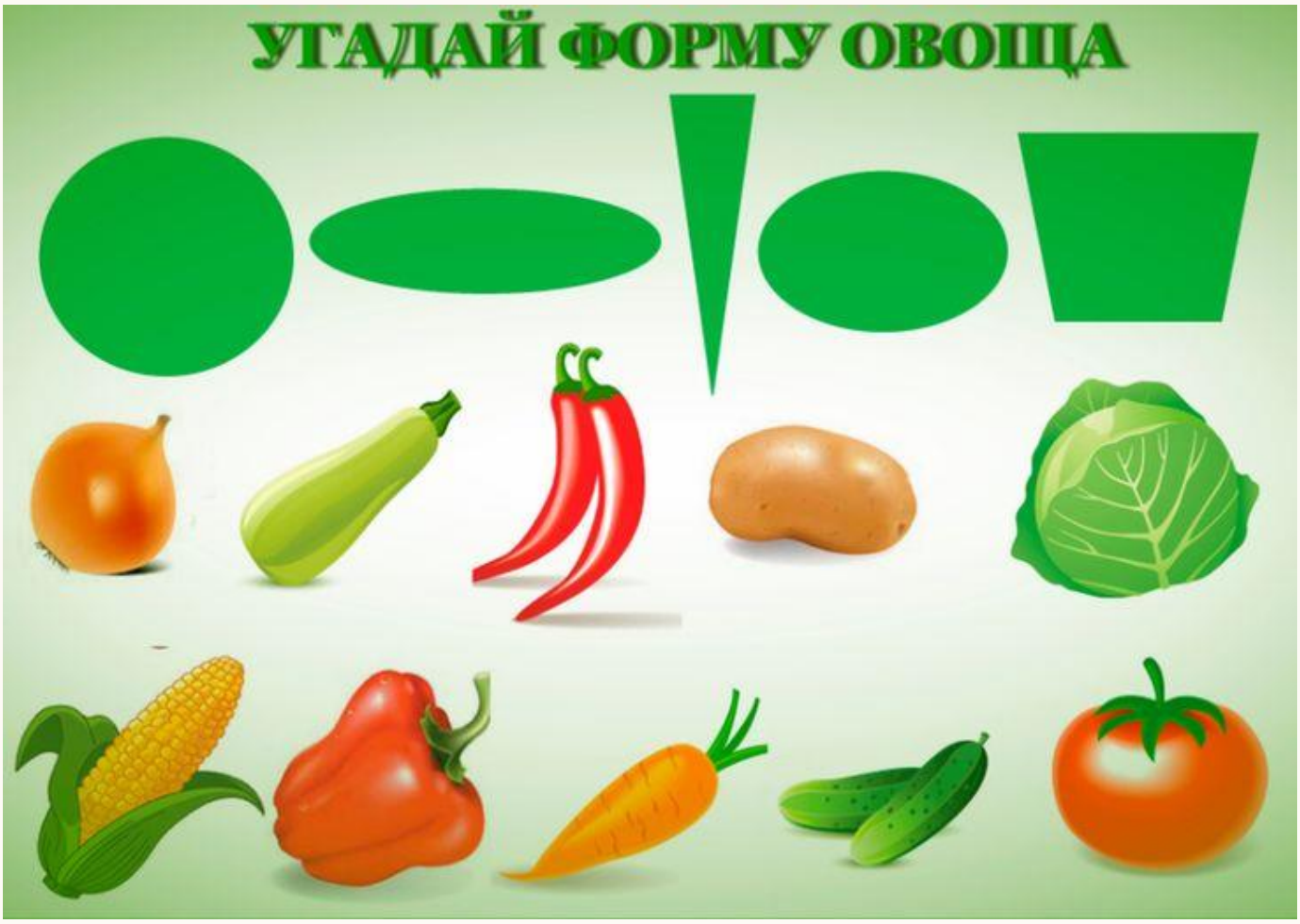
УГАДАЙ ФОРМУ ОВОЩА

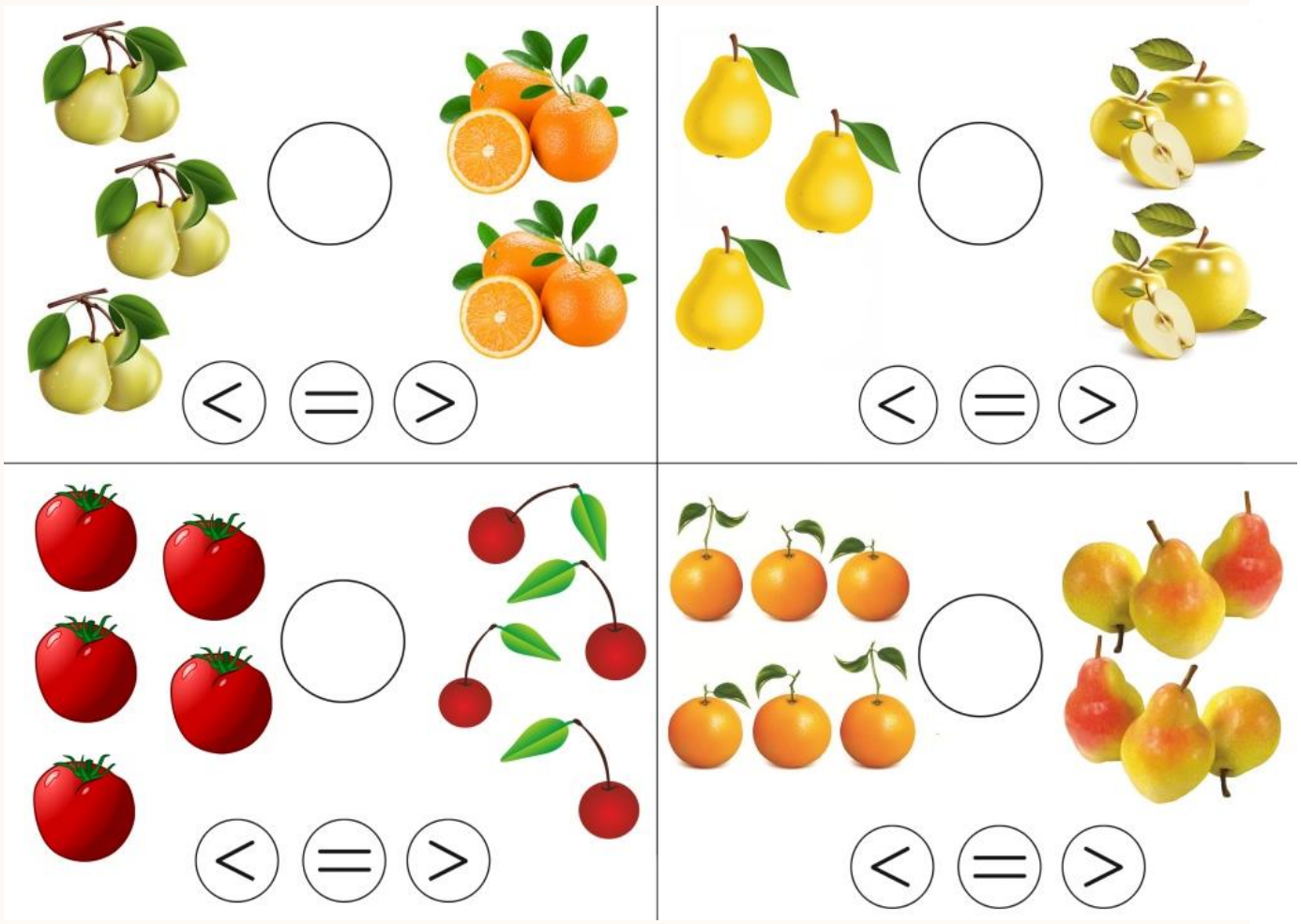

Сосчитай и сравни